逆さ時計①

（　　）年（　　）月（　　）日

天気（　　）　氏名（　　）

◇逆さになった時計です。何時何分でしょう。

①

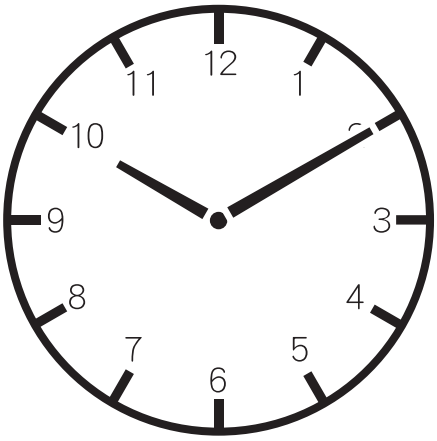

10時 10分

②

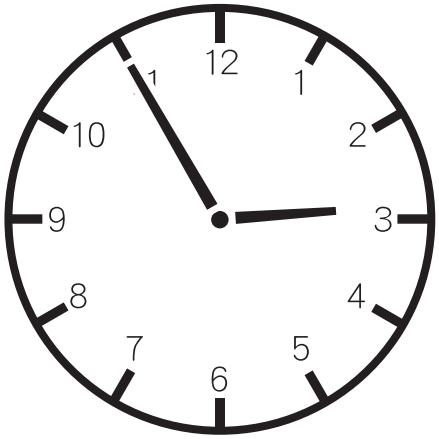

2時 55分

③

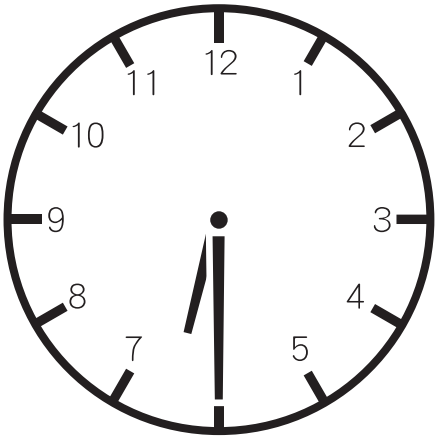

6時 30分

④

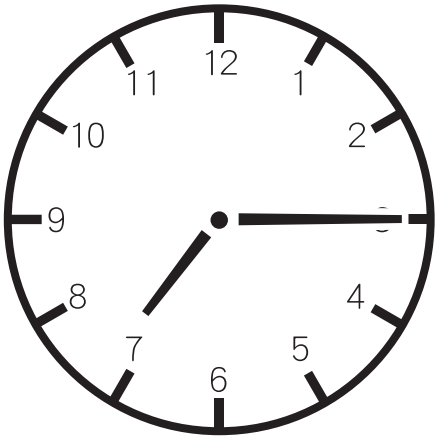

7時 15分

⑤

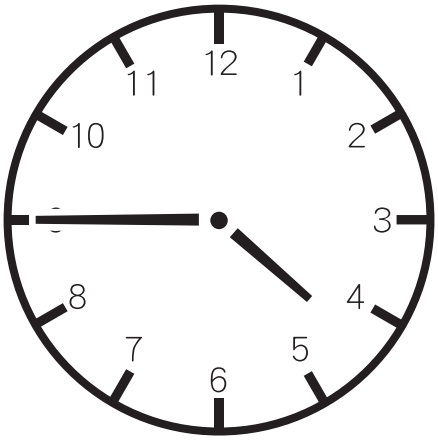

4時 45分

⑥

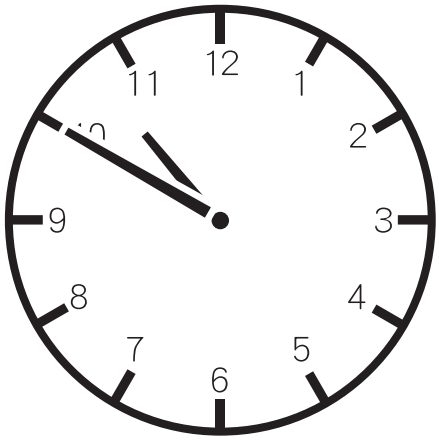

10時 50分