逆さ時計②

（　　）年（　　）月（　　）日

天気（　　）　氏名（　　）

◇逆さになった時計です。何時何分でしょう。

①

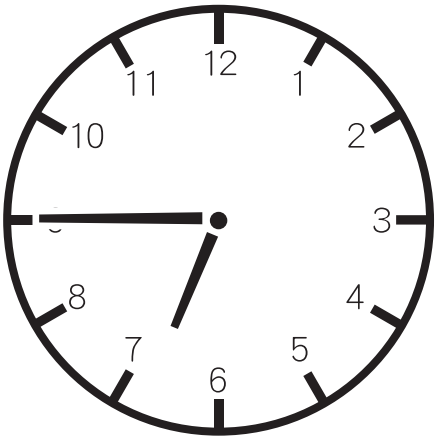

6 時 45分

②

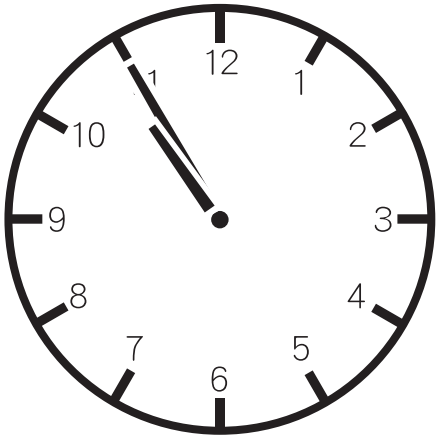

10時 55分

③

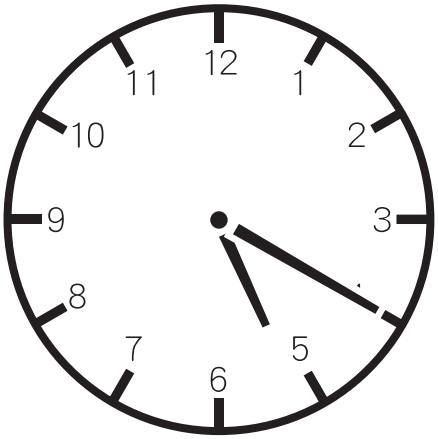

5 時 20分

④

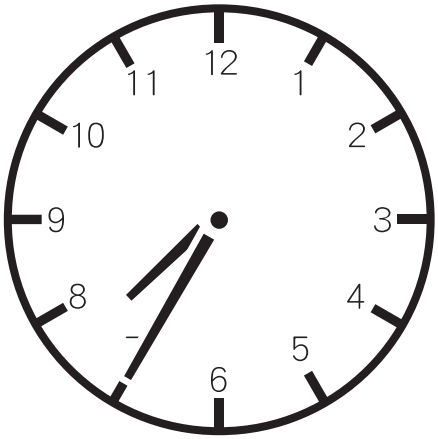

7 時 35分

⑤

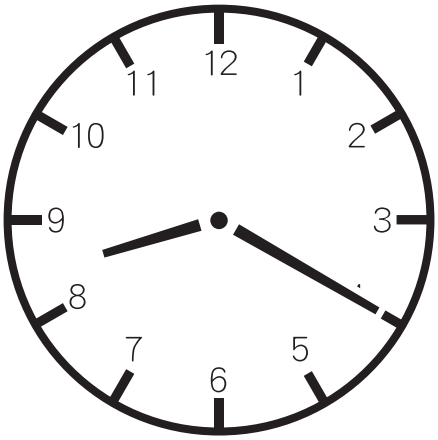

8 時 20分

⑥

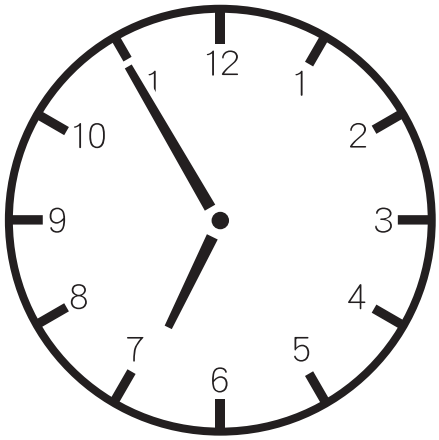

6 時 55分