逆さ時計③

（　　）年（　　）月（　　）日

天気（　　）　氏名（　　）

◇逆さになった時計です。何時何分でしょう。

①

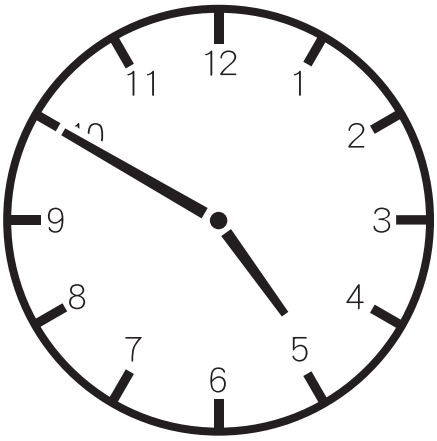

4時 50分

②

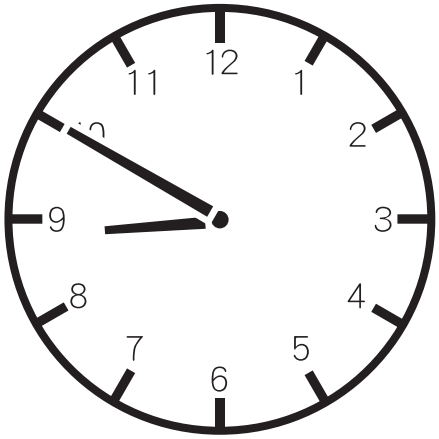

9時 50分

③

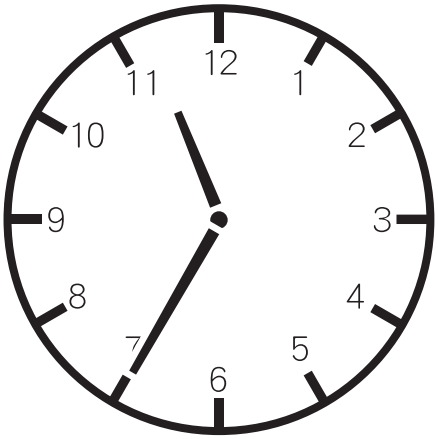

11時 35分

④

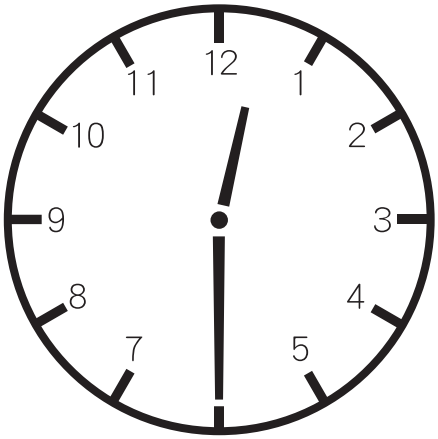

12時 30分

⑤

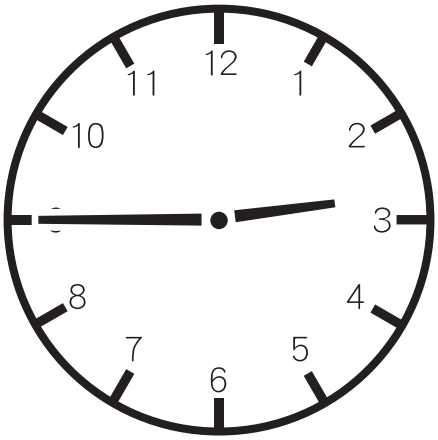

2時 45分

⑥

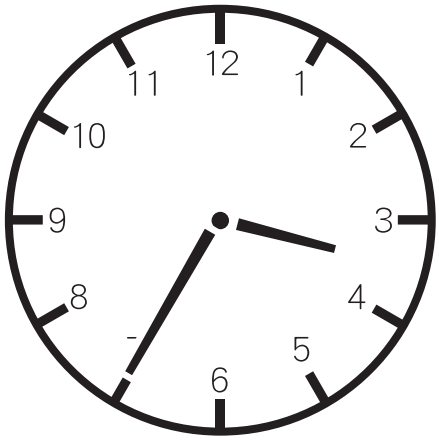

2時 35分